KHỞI ĐỘNG

CÓ THẦN TIÊN PHIÊU LƯU Kớ

2 cái thang sau đây cái nào dài hơn, cái nào ngắn hơn?

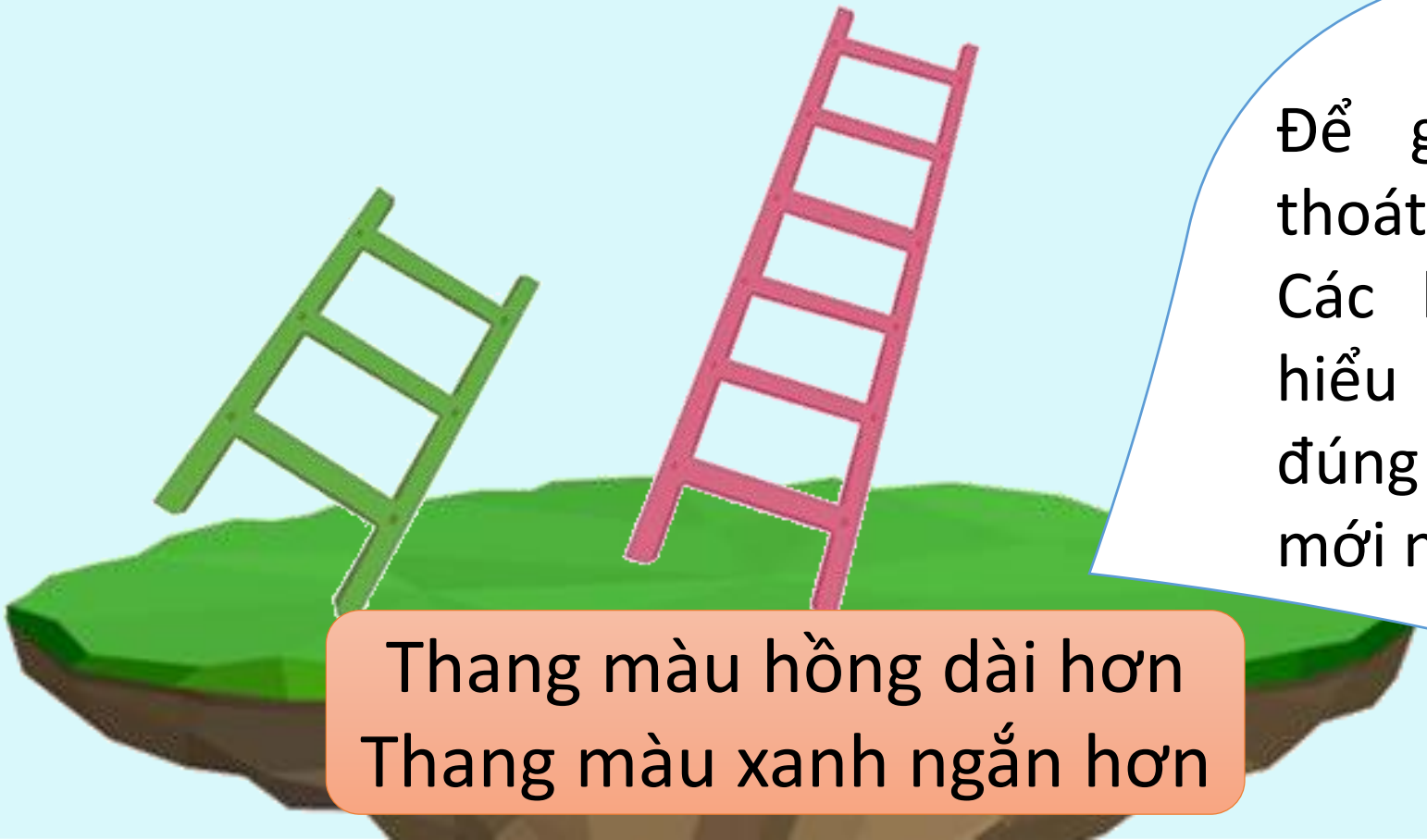

Để giúp bạn cá thoát khỏi rào cản. Các bạn hãy tìm hiểu câu trả lời đúng trong bài mới nhé!

Thang màu hồng dài hơn
Thang màu xanh ngắn hơn

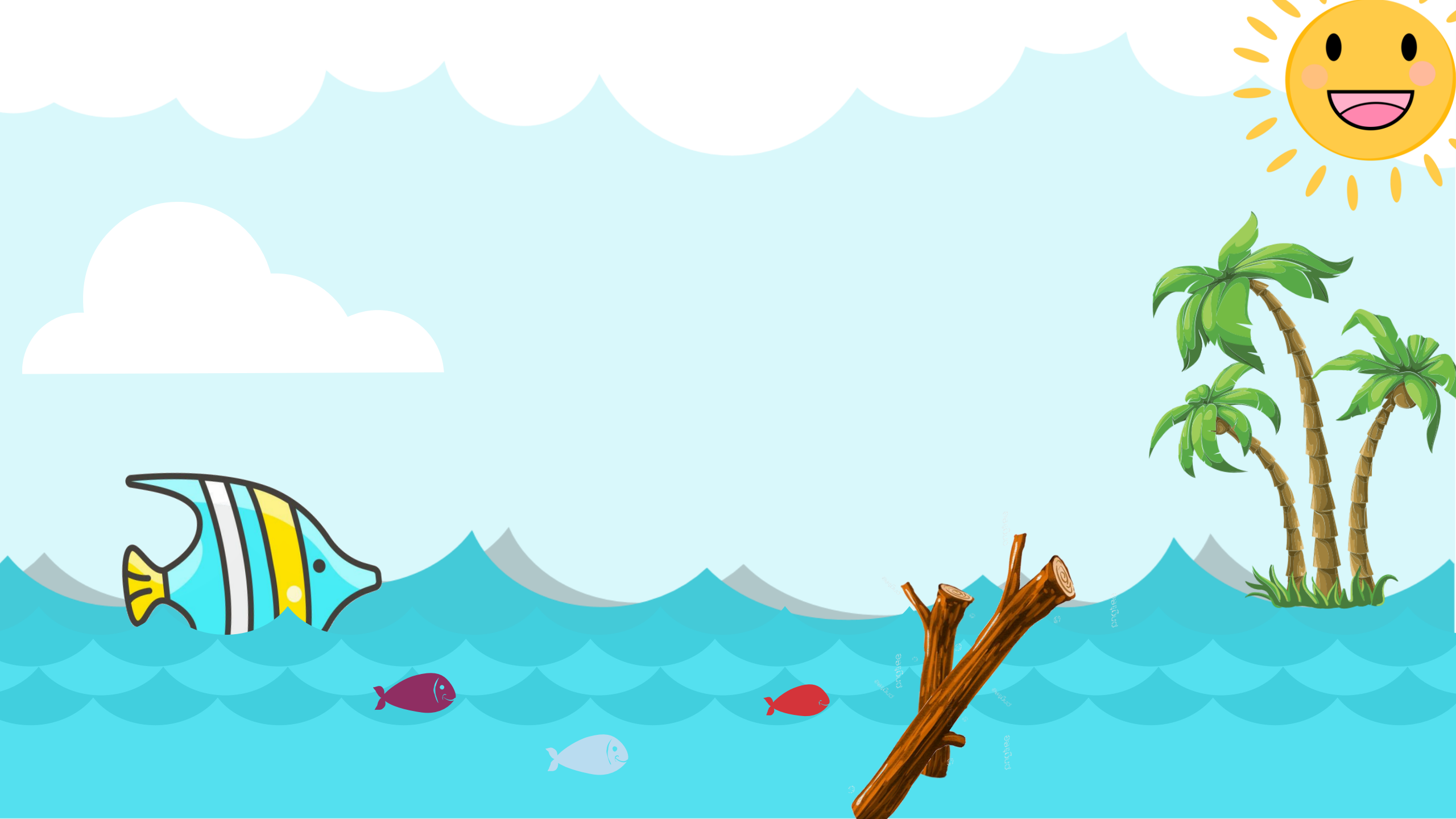

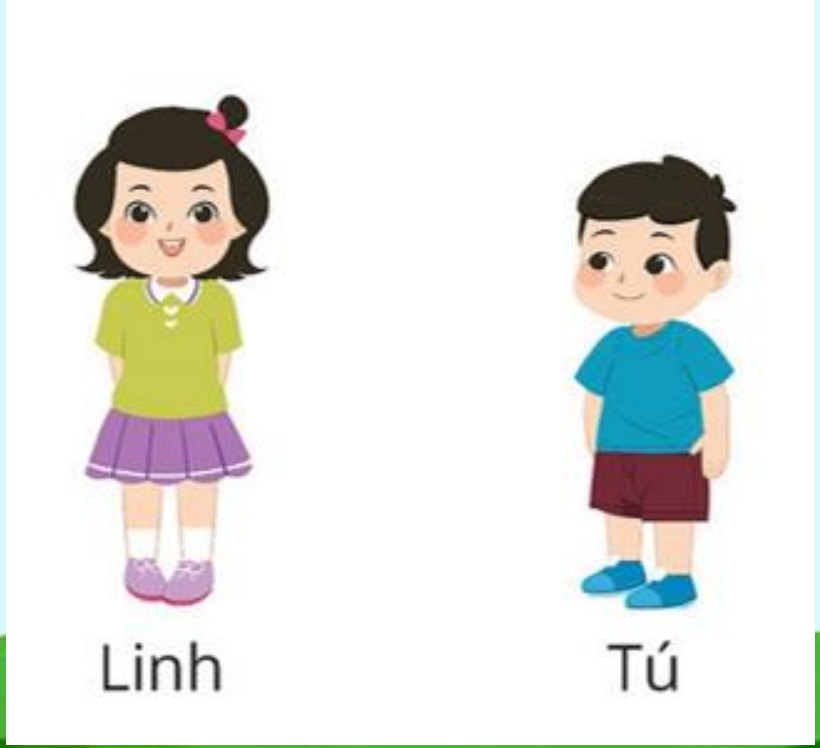

2 bạn Linh và Tú, ai cao hơn, ai thấp hơn?

Linh cao hơn Tú
Tú thấp hơn Linh

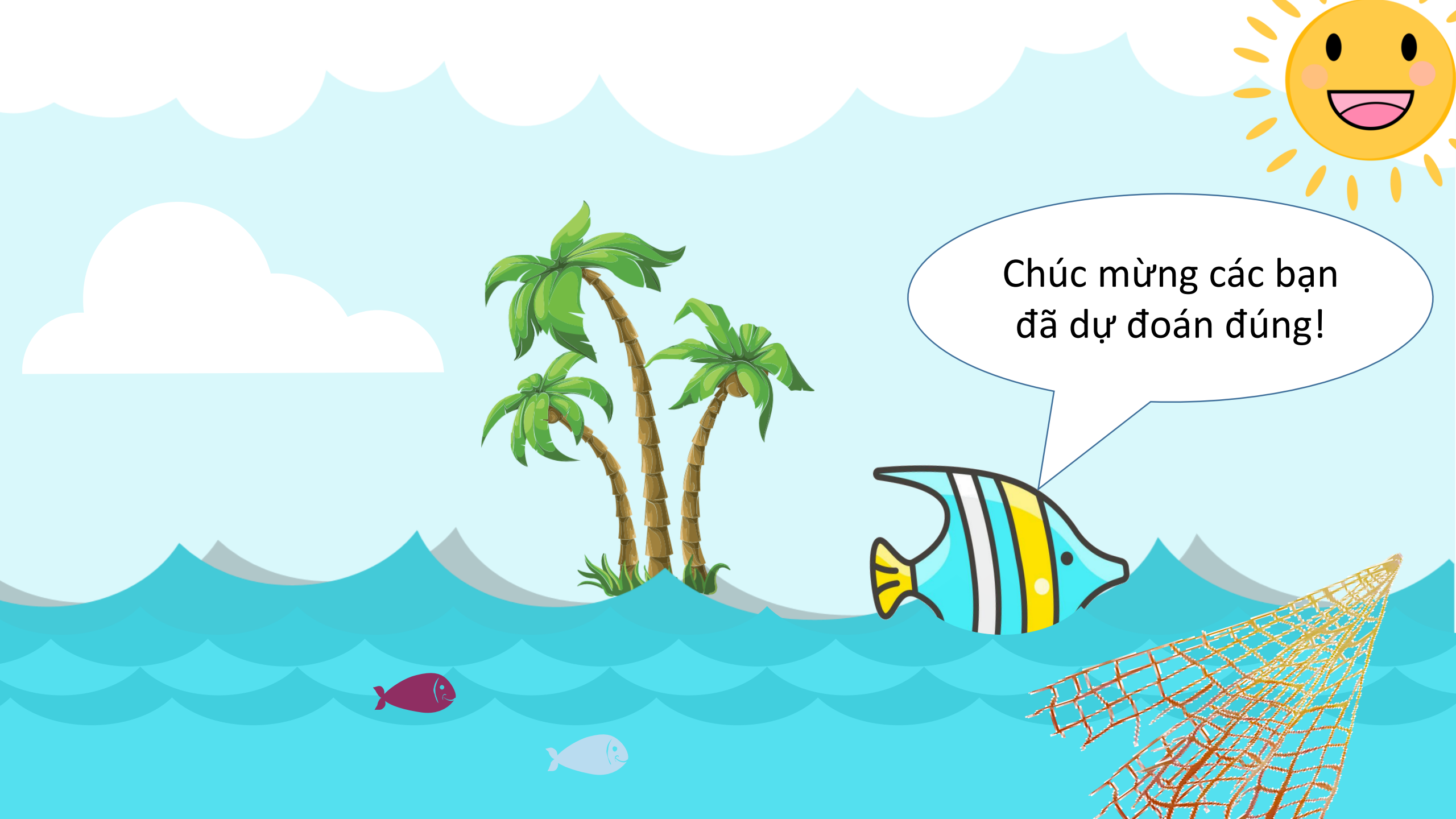
Chúc mừng các bạn
đã dự đoán đúng!

Thứ ... ngày ... tháng ... năm 2021

TOáN

Bài 26: Đo độ dài

Khám phá

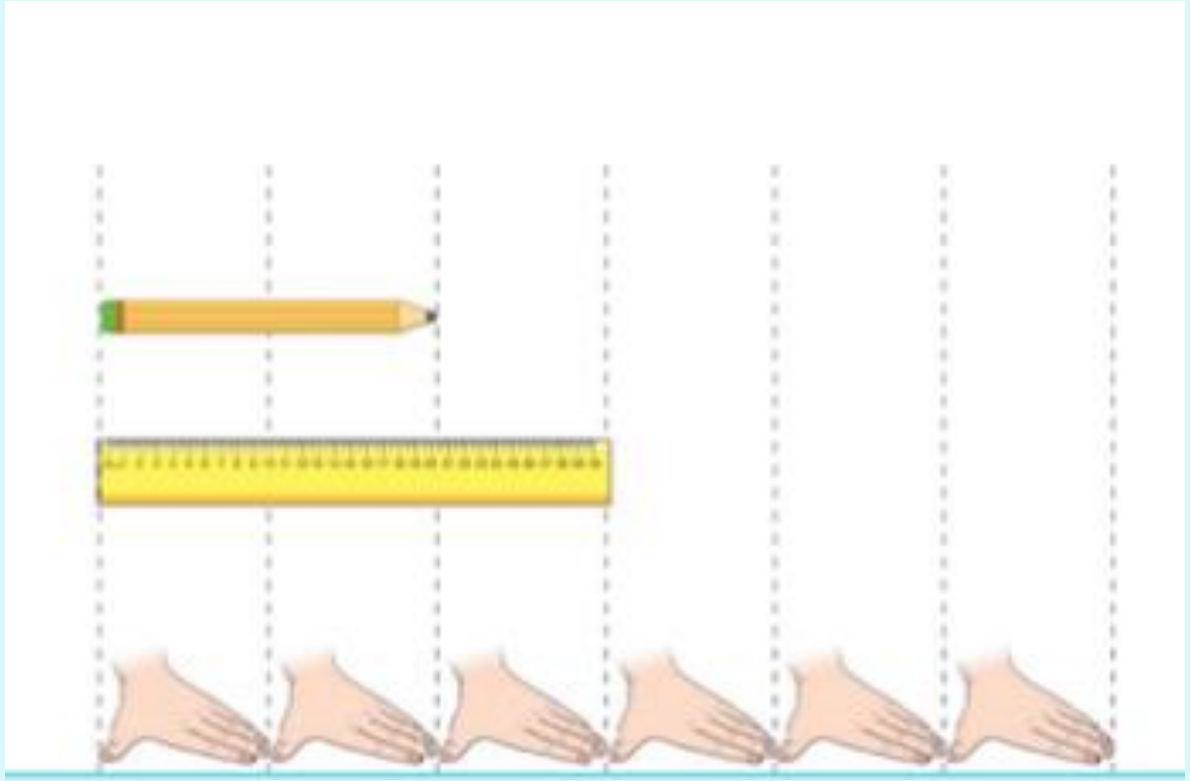

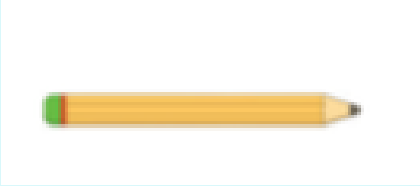

2

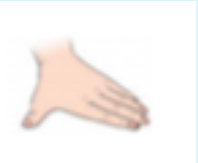

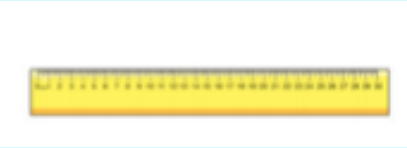

3

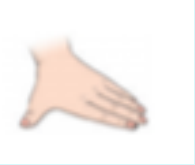

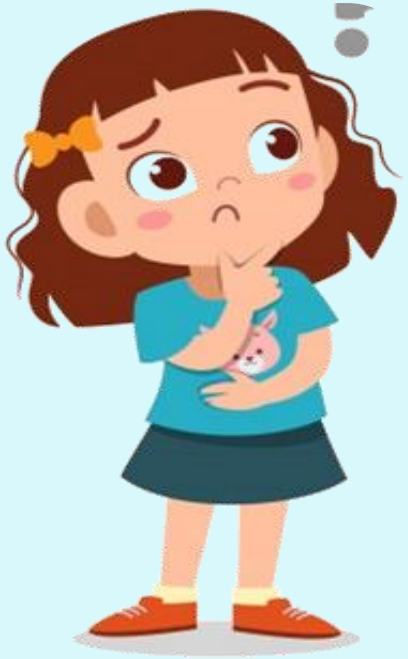

Bút chì bằng 2 gang tay

Cái thước bằng 2 gang tay

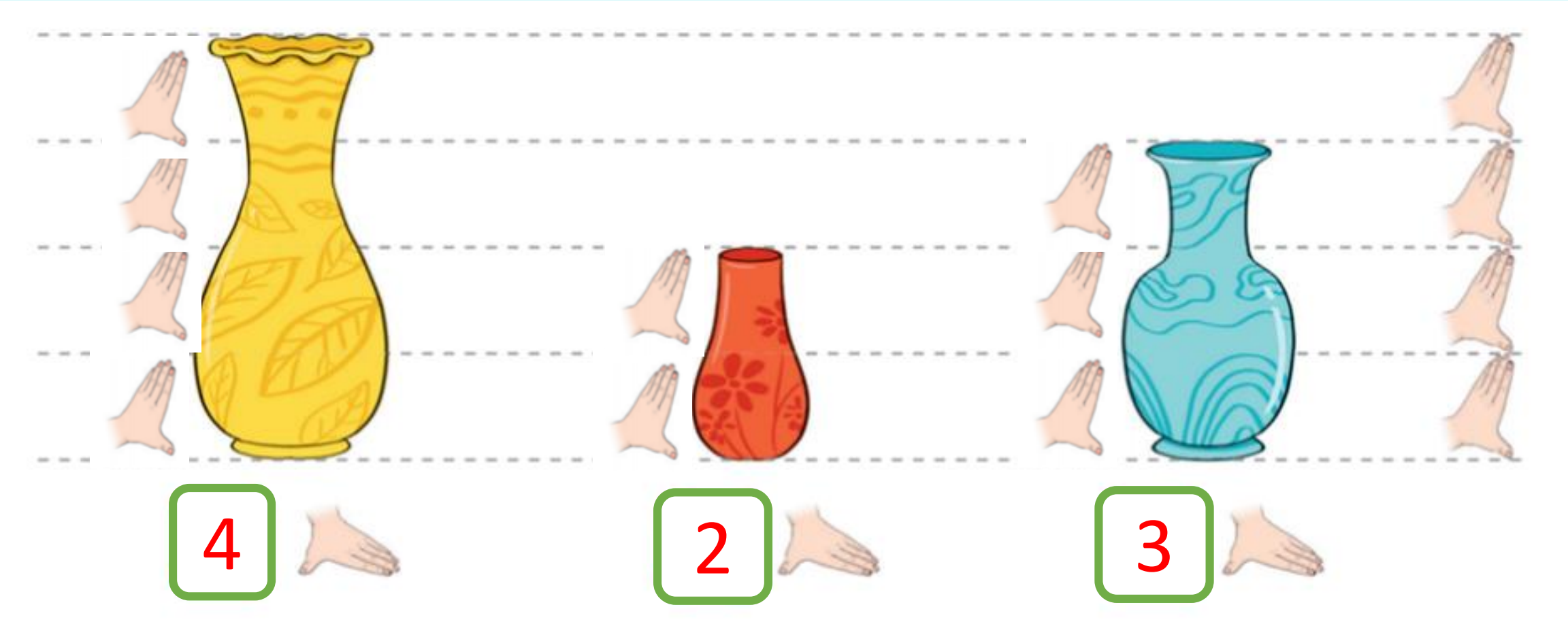

Cùng nhìn xem mỗi đồ vật sau đây bằng mấy gang tay nhé

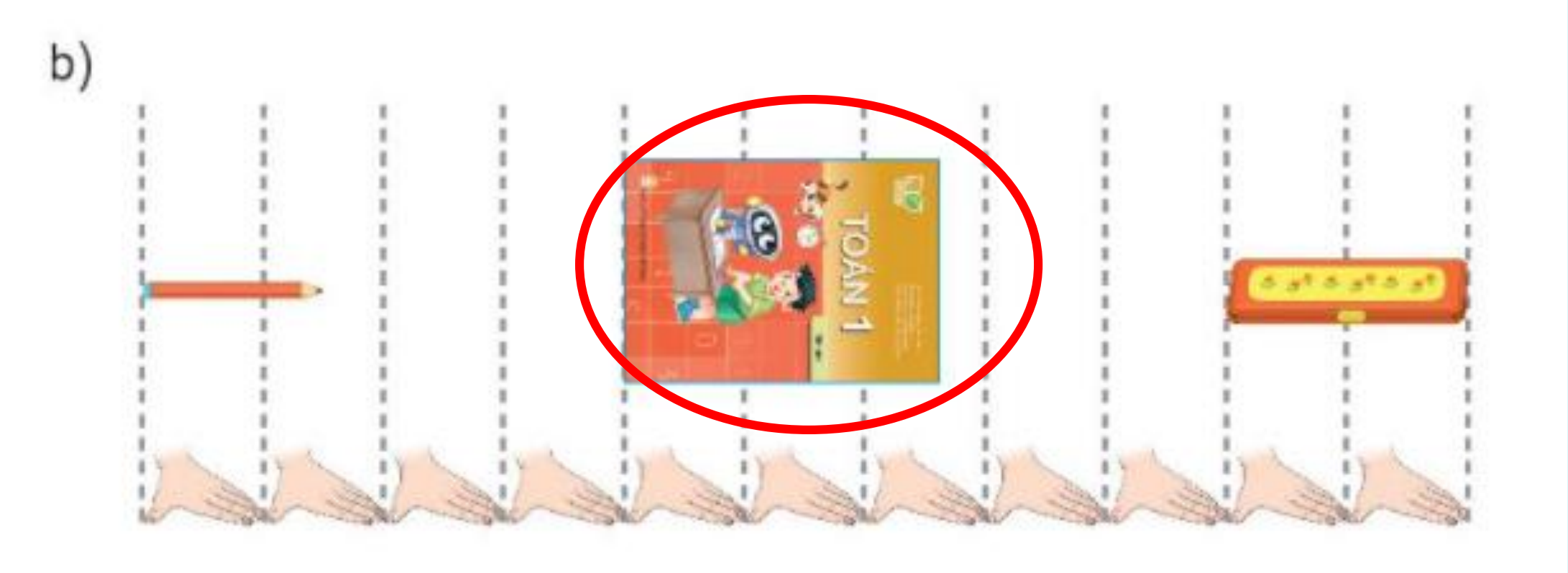

Trong hình trên, đồ vật nào dài nhất?

Hoạt động

Khám phá lớp học

Em hãy ước lượng độ dài các đồ vật trong lớp học bằng gang tay.
Đo độ dài thực tế của chúng bằng gang tay

Đồ vật	Ước lượng	Thực tế
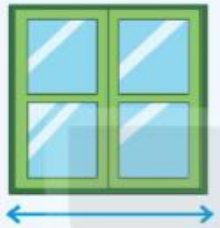	? gang tay	? gang tay
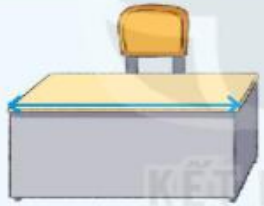	? gang tay	? gang tay
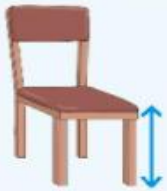	? gang tay	? gang tay
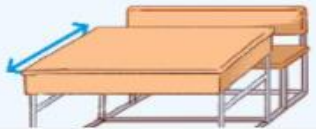	? gang tay	? gang tay

KẾT NỐI TRI THỨC VỚI CUỘC SỐNG

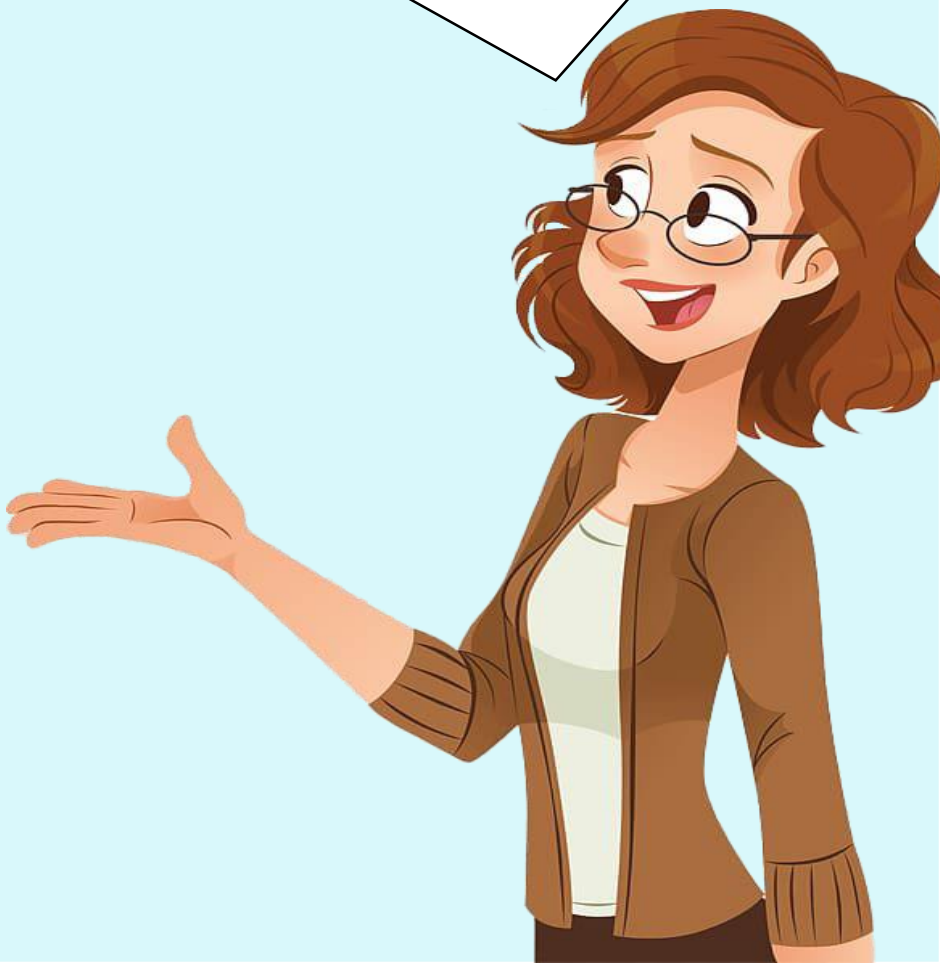

Vận dụng

hoạt động thực tế

Cùng người thân tìm hiểu xem đồ vật nào dài hơn trong thực tế

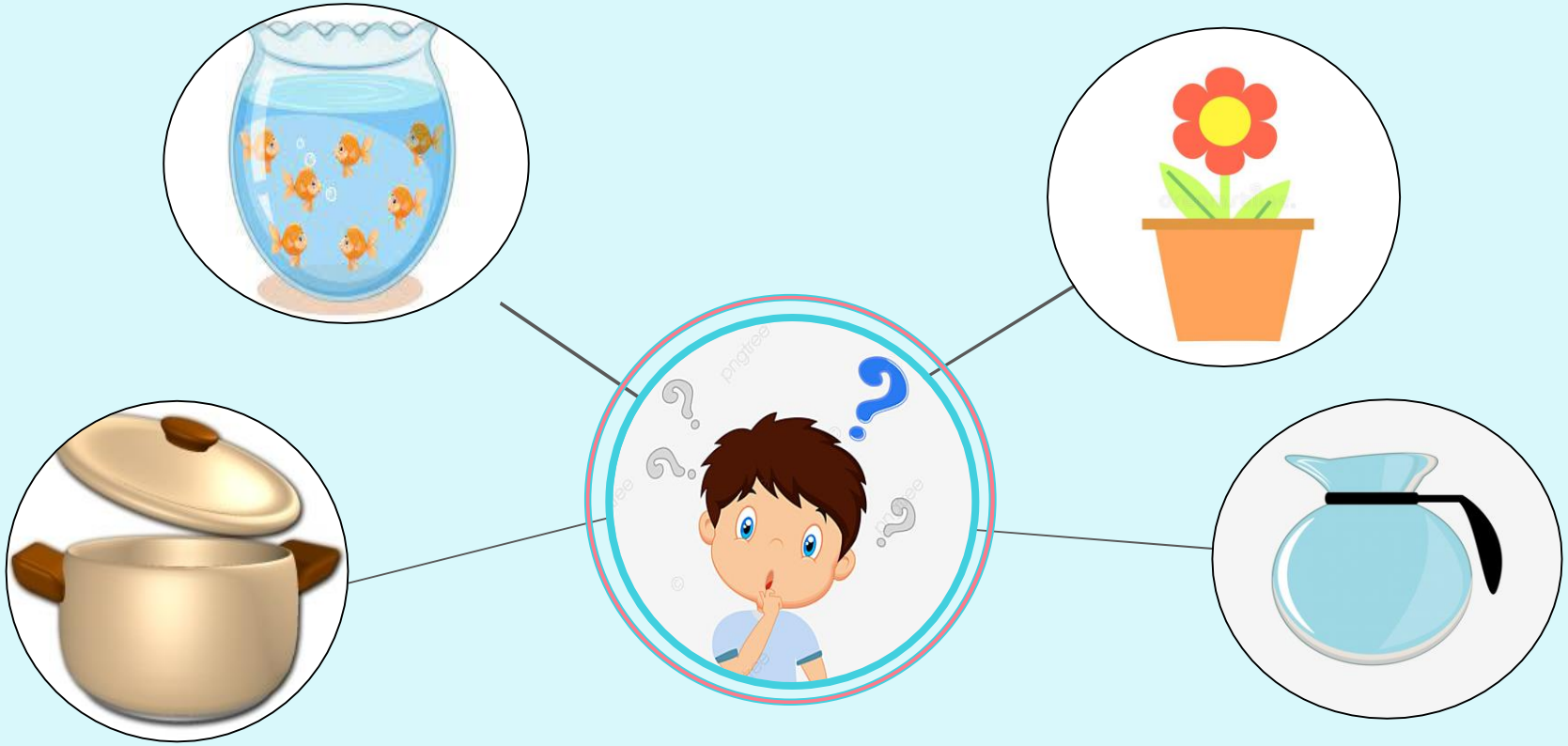

TẠM BIỆT Và HẸN GẶP LẠI